Matematika 14.5.

Jak se jmenuješ? _____

1.

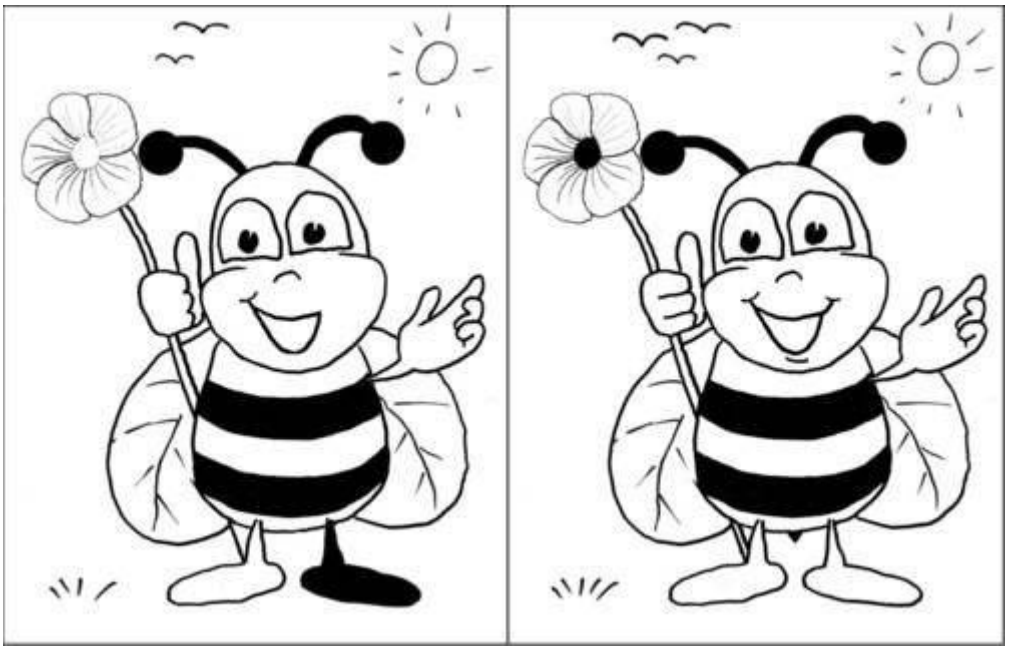

Kolik rozdílů je na obrázku?

a) 10
b) 3
c) 5
d) jiné číslo

2.

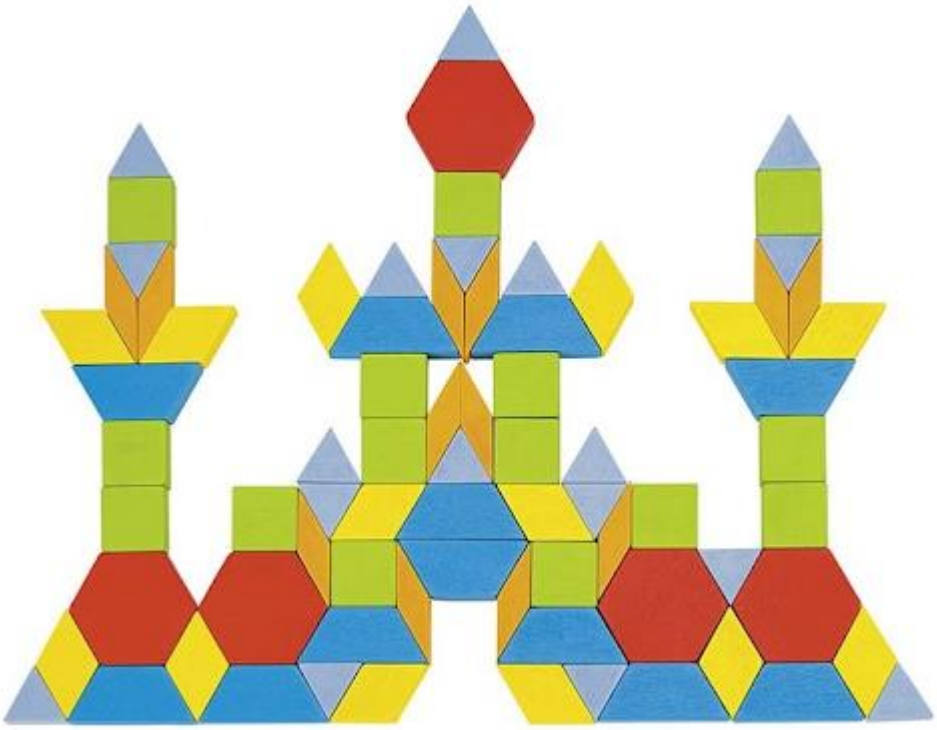

Kolik je na obrázku zelených čtverců?

a) 12

b) 15

c) 10

d) 20

3.

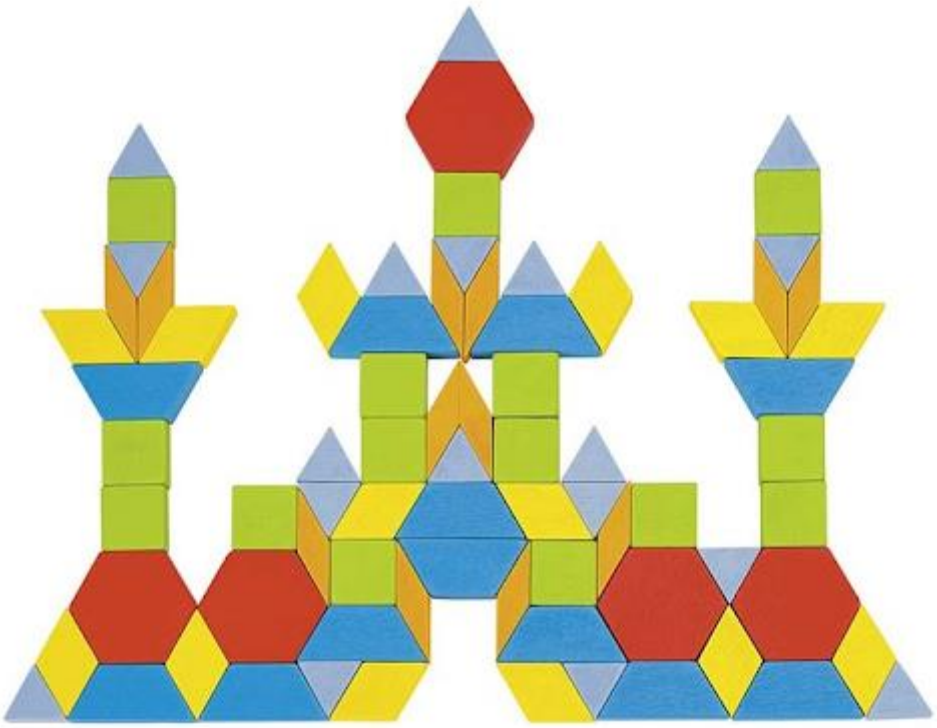

Kolik je na obrázku zelených trojúhelníků?

a) 17

b) 18

c) 16

d) 0

4. Kterým číslem bude pokračovat tato řada: 0 2 3 5 6 ?

e) 9

f) 7

g) 10

h) 8

5.

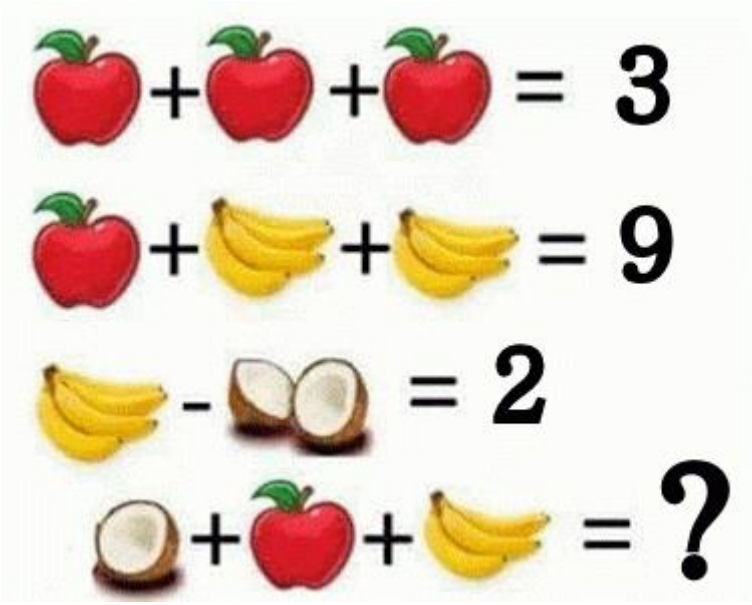

Jaké číslo bude místo otazníku na obrázku?

a) 7

b) 8

c) 6

d) 5